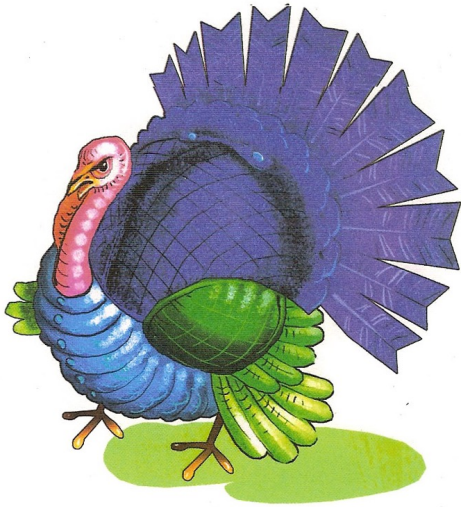

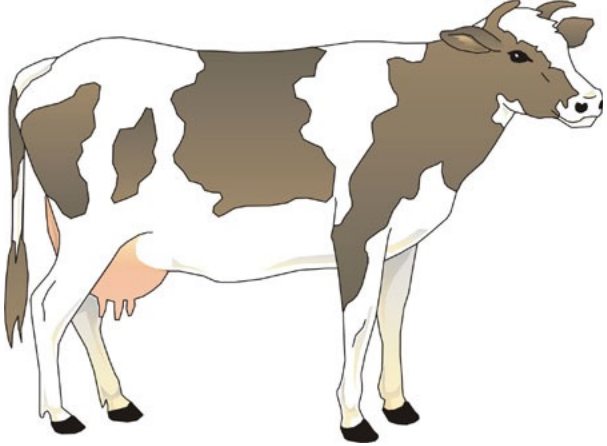

к

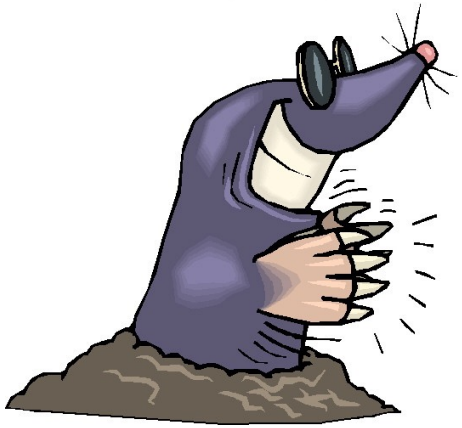

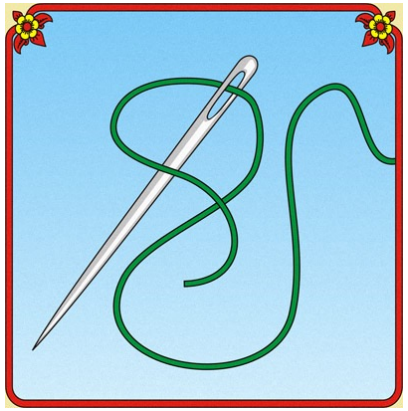

и

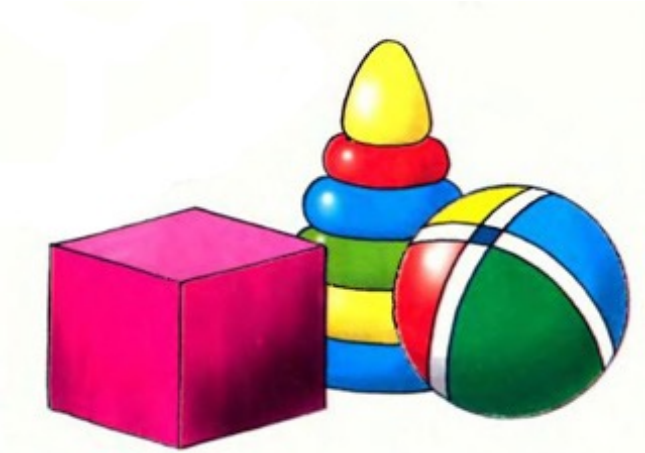

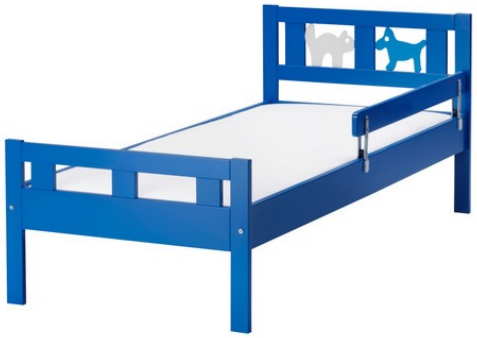

Какой фигуры не хватает? Нарисуй фигуру, которой не хватает.

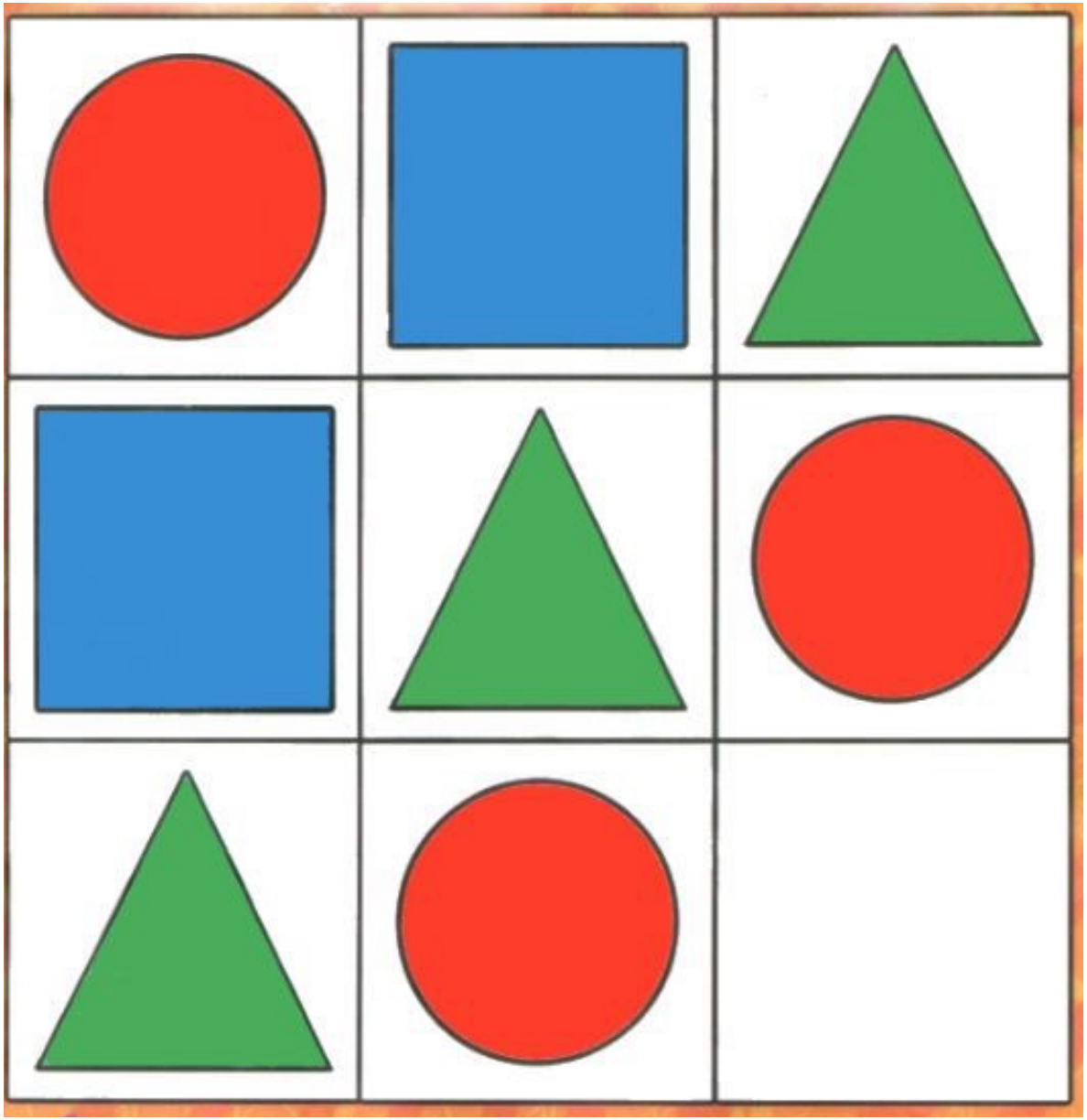

Напиши в кружки и квадраты пропавшие цифры.

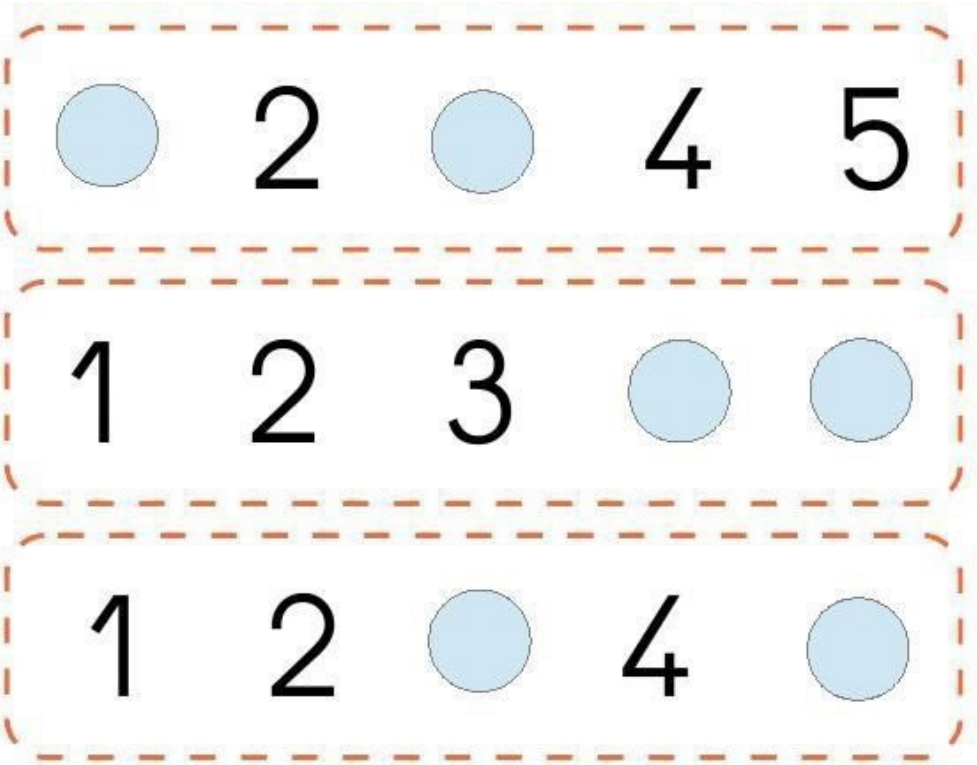

1		3		5	6		8		10
10		8	7			4	3		

	2	3				7		9	
	9			6	5				1

Сосчитай и обведи правильную цифру.

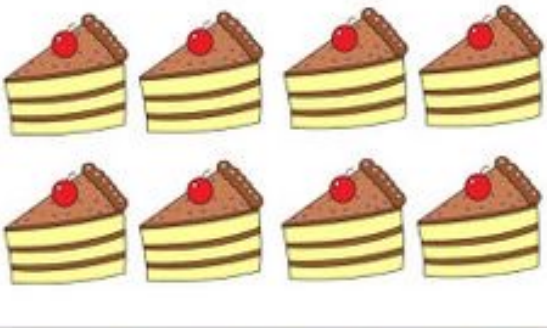

6 7 8 9 10

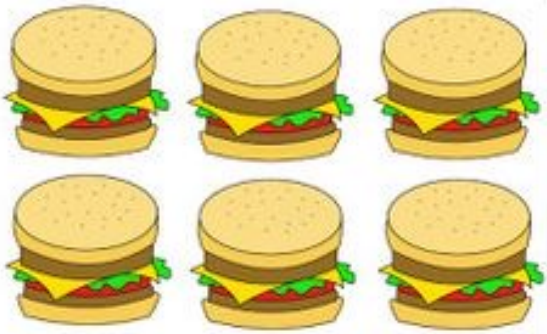

6 7 8 9 10

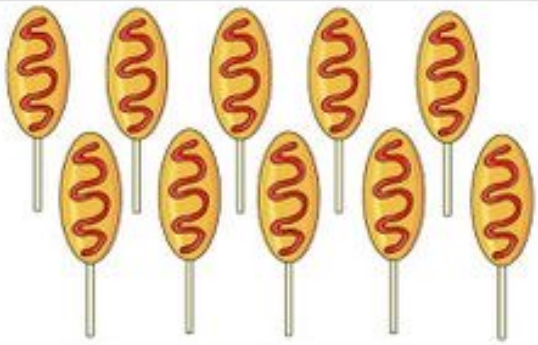

6 7 8 9 10

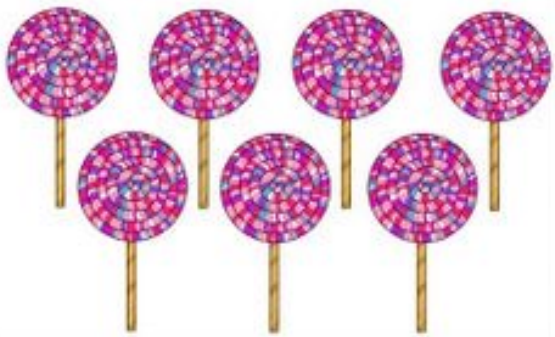

6 7 8 9 10

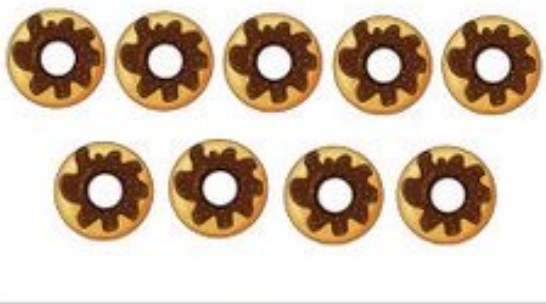

6 7 8 9 10

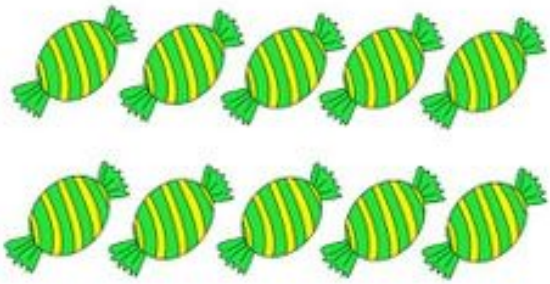

6 7 8 9 10

Найди лишний вид транспорта в каждом ряду.

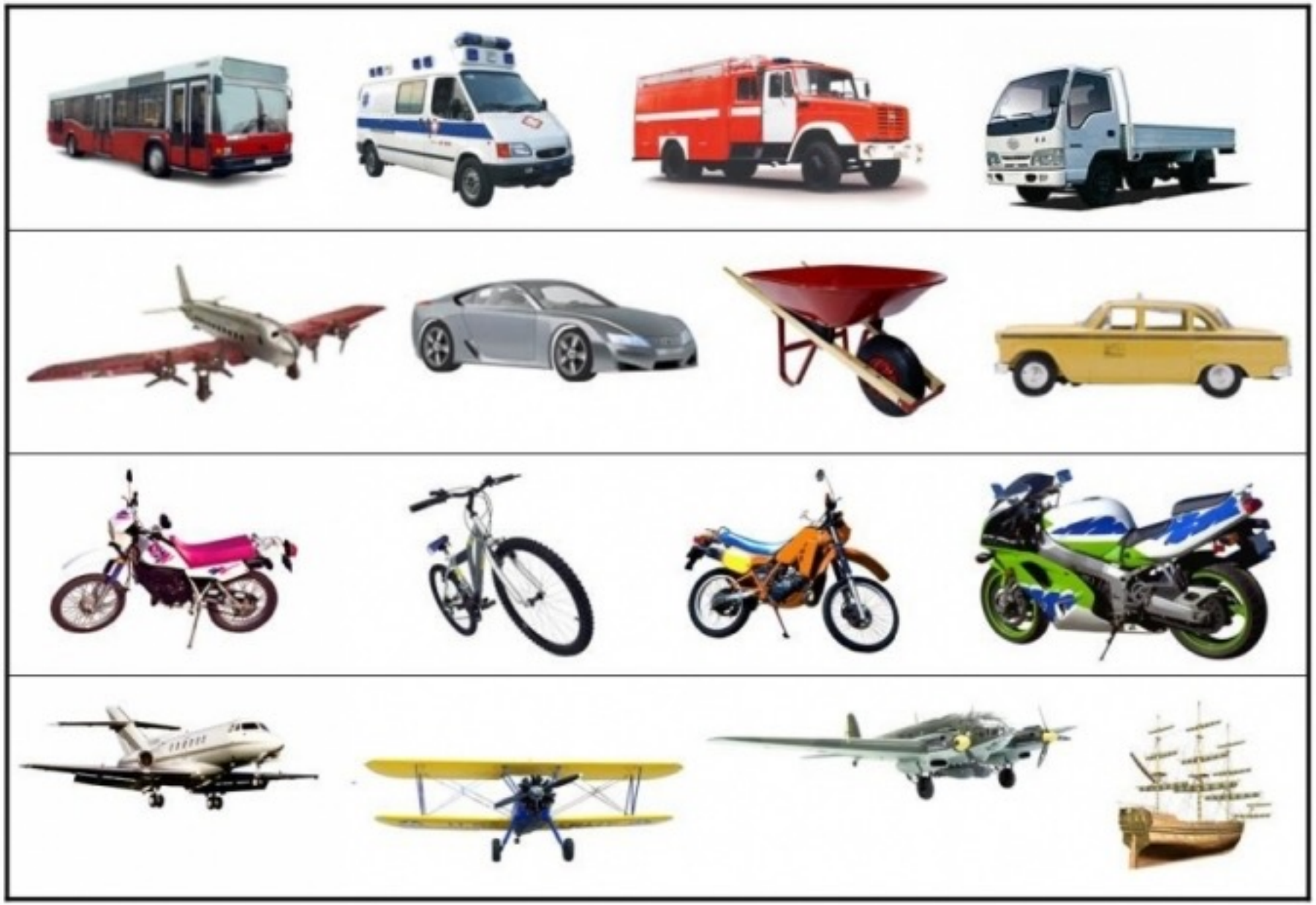

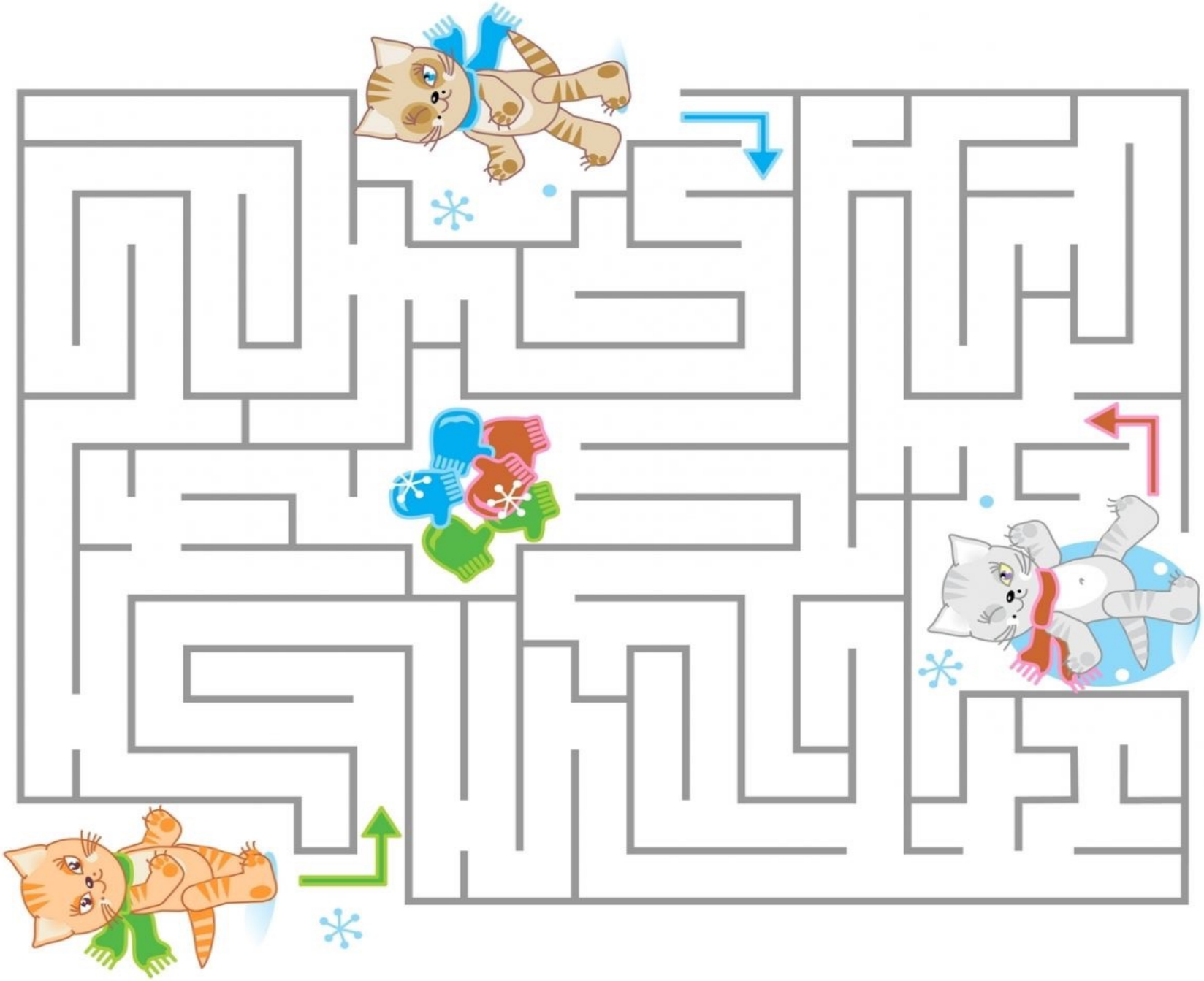

Подумай, что было сначала, а что – потом. Поставь в квадратиках нужные цифры.

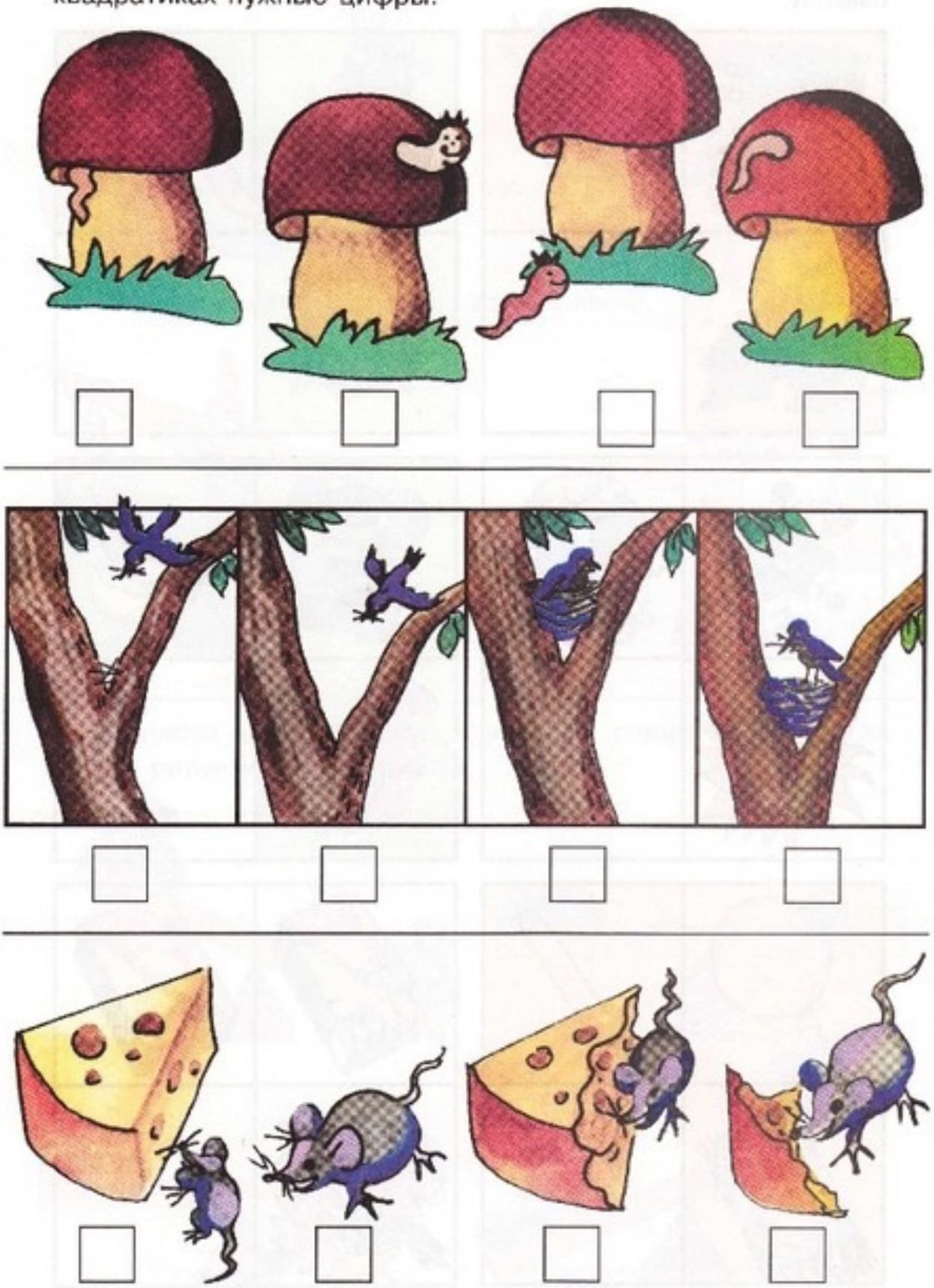